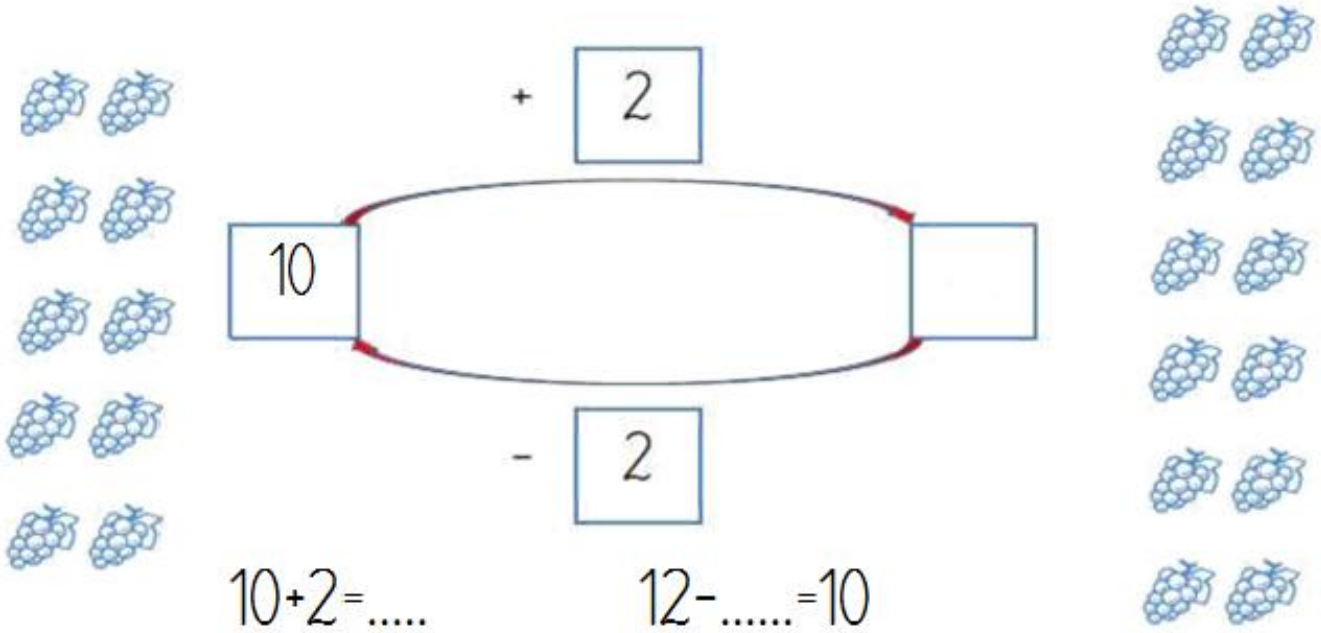

Uzupełnij według wzoru.

10+2=..... 12-.....=10

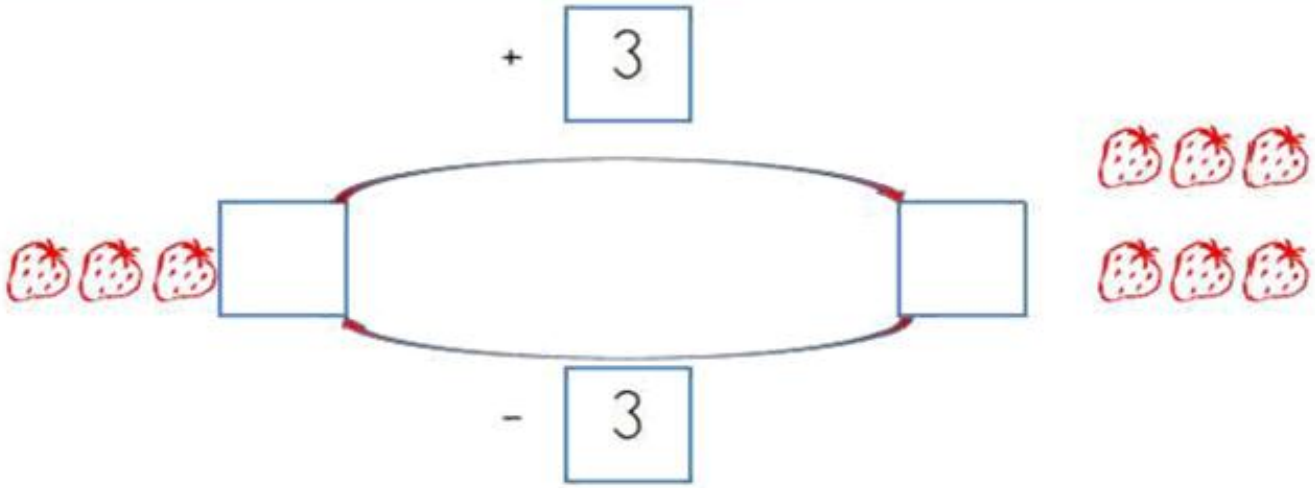

3 + 3 = ... 6 - ..... = ...

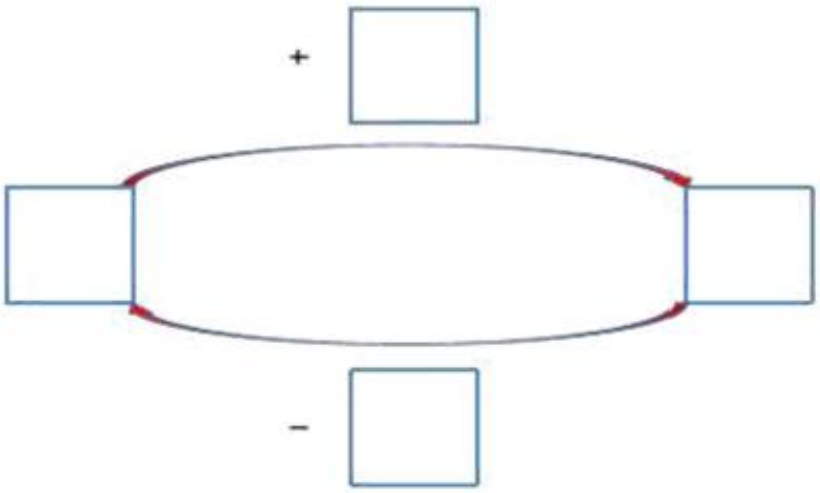

Wpisz wyniki. Obliczenia przedstaw na grafie.

4 + 5 = ...

9 - 5 = ...